இரண்டாந் தவணைக் கணிப்பீடு 2022

தரம் - 2

சுற்றாடல் சார்ந்த செயற்பாடுகள்

மாணவர் பெயர்: .....

1 மணித்தியாலம்

(01) சரியான விடையின் கீழ் கோடிடுக.

1. அதிக சூரியஒளி காரணமாக உடலில் உணரப்படுவது.
   I) உடல்வியர்த்தல் II) பசி ஏற்படுதல்
2. உடலுக்கு கடுமையான சூரியஒளி படுவதால் ஏற்படும் பாதிப்பு
   I) தோல் நோய்கள் ஏற்படல் II) காய்ச்சல் ஏற்படல்
3. வேளையுணவில் கீரை வகைகளை சேர்த்துக் கொள்வதால்
   I) உடல் பருமன் குறையும் II) கண் பார்வை கூர்மையாகும்.
4. காற்றுக் காரணமாக சூழலில் ஏற்படக்கூடிய மாற்றம்
   I) மரங்களில் கிளை முறிதல் II) வெள்ளப்பெருக்கு ஏற்படல்
5. மருத்துவ குணமுள்ள கீரை
   I) மரவள்ளி கீரை II) அரைக்கீரை
6. உணவு விரையமாகும் வழிகளில் ஒன்று
   I) அன்னதான நிகழ்வின் போது II) பசியுடன் இருக்கும் போது
7. தவறான உணவு பழக்கங்களால் ஏற்படும் உடல் பாதிப்பு
   I) அதிகம் கொழுத்த உடல் II) நோய்களற்ற உடல்
8. போஷாக்குள்ள உணவுகள்
   I) சோறு, மீன், கீரை, கிழங்கு, பழங்கள்
   II) புடிங், கேக், லட்டு, பாண், பனிஸ்
9. கேட்டல் மூலம் தகவல் பெறும் சாதனம்
   I) பத்திரிகை II) வானொலி
10. வீட்டைச் சுத்தம் செய்ய பயன்படுவது
   I) கால் துடைப்பம் II) பூச்செண்டுகள்

(20 புள்ளிகள்)

kalvi.lk

(02) சரியாயின் √ எனவும் பிழையாயின் X எனவும் அடையாளமிடுக.

1. நேரகாலத்துடன் பாடசாலைக்கு வருகைத் தர வேண்டும் (.....)
2. பாடசாலையின் சட்டத்திட்டத்துக்கு கட்டுப்பட்டு நடக்க வேண்டும் (.....)
3. பொலித்தீன் பயன்பாட்டை குறைத்துக்கொள்ள வேண்டும் (.....)
4. உணவுகளை வீண்விரயம் செய்வது நல்ல பழக்கமாகும் (.....)
5. சந்தையில் பொருட்களைப்பெற வரிசையில் செல்ல வேண்டும் (.....)

(10 புள்ளிகள்)

(03)

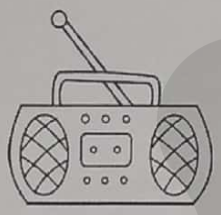

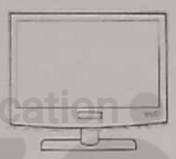

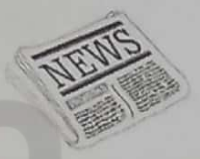

கீழ்வரும் படங்களின் பெயர்களை எழுதுக.

....

(6 புள்ளிகள்)

(04) இடைவெளி நிரப்புக.

(மீன், வளங்களை, நேர்த்தியாக, தாழிடல், தோல் நோய், நட்சத்திரம், கீரை வகைகளை, தொலைக்காட்சி, பொலித்தீன்)

1. அதிக சூரியஒளி காரணமாக ..... ஏற்படும்.
2. இரவு வானில் ..... தென்படும்.
3. அன்றாடம் எமது உணவில் ..... சேர்த்துக் கொள்ள வேண்டும்.
4. கேட்டல், பார்த்தல், ஊடாக .....யில் தகவலைப் பெறலாம்.
5. ..... பாவனையை தவிர்த்துக் கொள்வதனால் சூழலைப் பாதுகாக்கலாம்.

kalvi.lk

(10 புள்ளிகள்)

(05) இணைக்குக.

ஒலிபெருக்கி

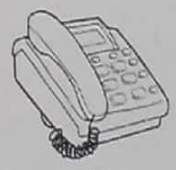

முரசு

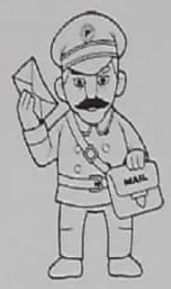

கடிதம்

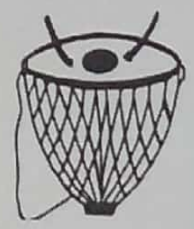

மேசைத் தொலைபேசி

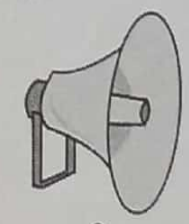

தபாற்காரர்

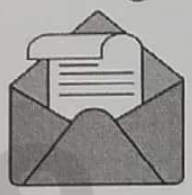

Education கல்வி අධ්‍යාපන

(10 புள்ளிகள்)

(06) சரியான விடையை எழுதுக.

1. எமது நாளாந்த தேவைகள் 02 எழுதுக.

.....

2. நாம் கடைக்குச் செல்லும் போது கொண்டுச் செல்ல வேண்டியவை 02 தருக.

.....

3. வளர்ப்பு பிராணிகளிடம் இருந்து எமக்கு கிடைப்பவை எவை

.....

4. சந்தையில் வாங்கும் பொருட்கள் 02 தருக.

.....

5. நாம் கொண்டாடும் பண்டிகைகள் 02 தருக.

.....

kalvi.lk

07. கீழ்வருவனவற்றை வரைக.

1. சந்தைக்காட்சி (24 புள்ளிகள்)

2. இரவு வானம்

Education கல்வி අධ්‍යාපන

kalvi.lk